Name :

Date :

Addition with Base Ten Blocks

Add the base ten blocks in each set and compare using <,> or =.

1. 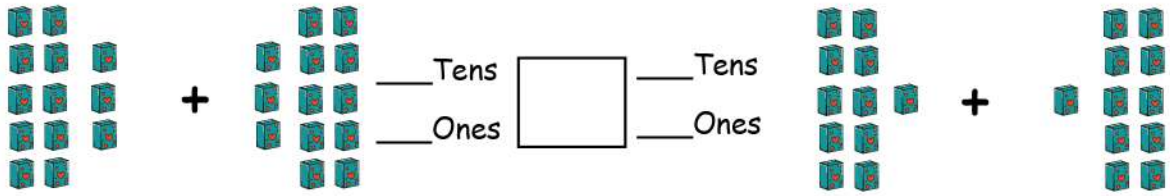

___Tens ___Ones ☐ ___Tens ___Ones

2. 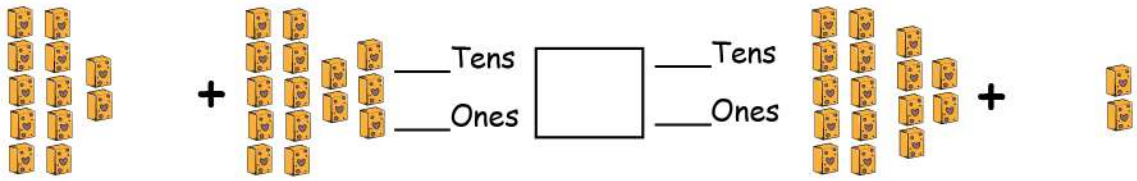

___Tens ___Ones ☐ ___Tens ___Ones

3. 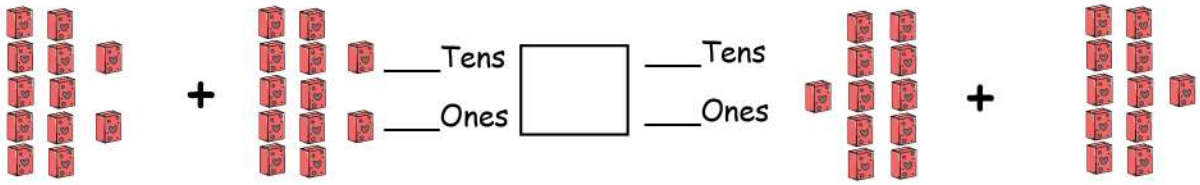

___Tens ___Ones ☐ ___Tens ___Ones

4. 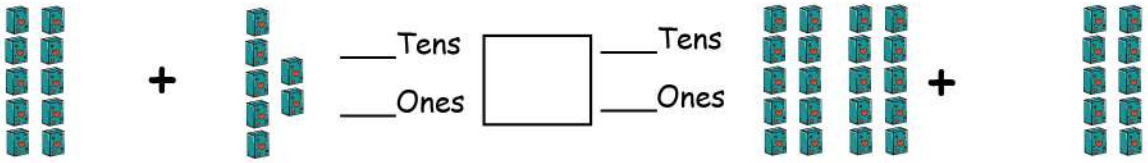

___Tens ___Ones ☐ ___Tens ___Ones

5. 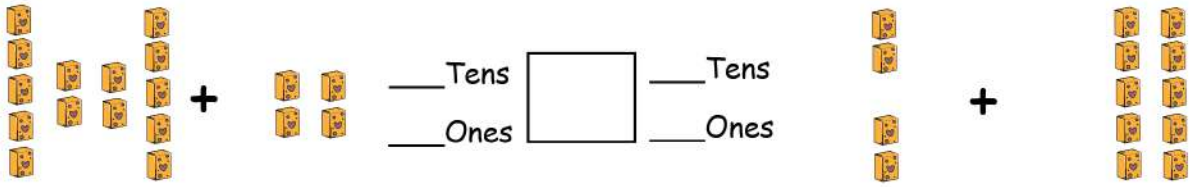

___Tens ___Ones ☐ ___Tens ___Ones

6. 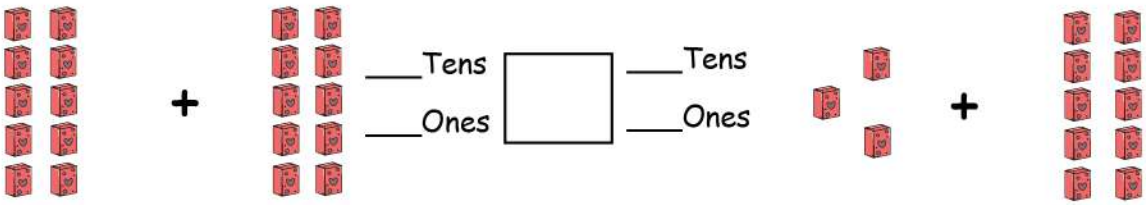

___Tens ___Ones ☐ ___Tens ___Ones

Brainor Free Teaching Worksheets for Kids